Combien y a-t-il d'éléments dans chaque groupe ? Entoure la bonne réponse.

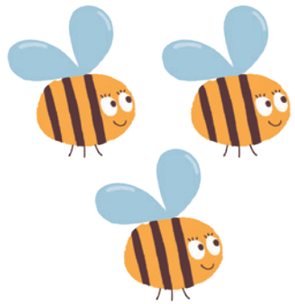

1 2 3

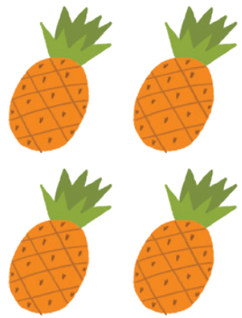

3 4 6

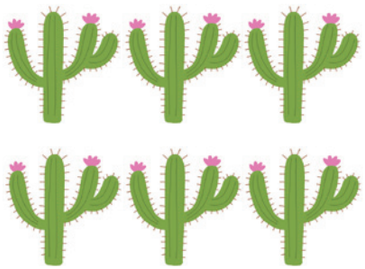

3 5 6

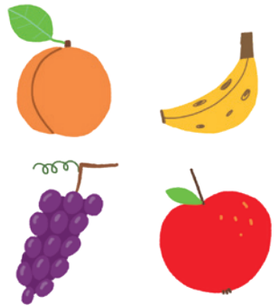

1 4 6

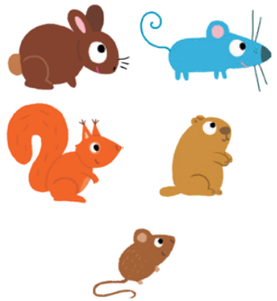

5 6 8

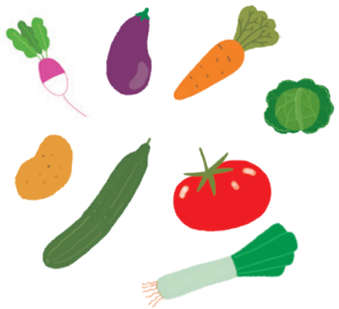

7 8 9